Hilfekarte Die Lochkamera

Aufgabe 1

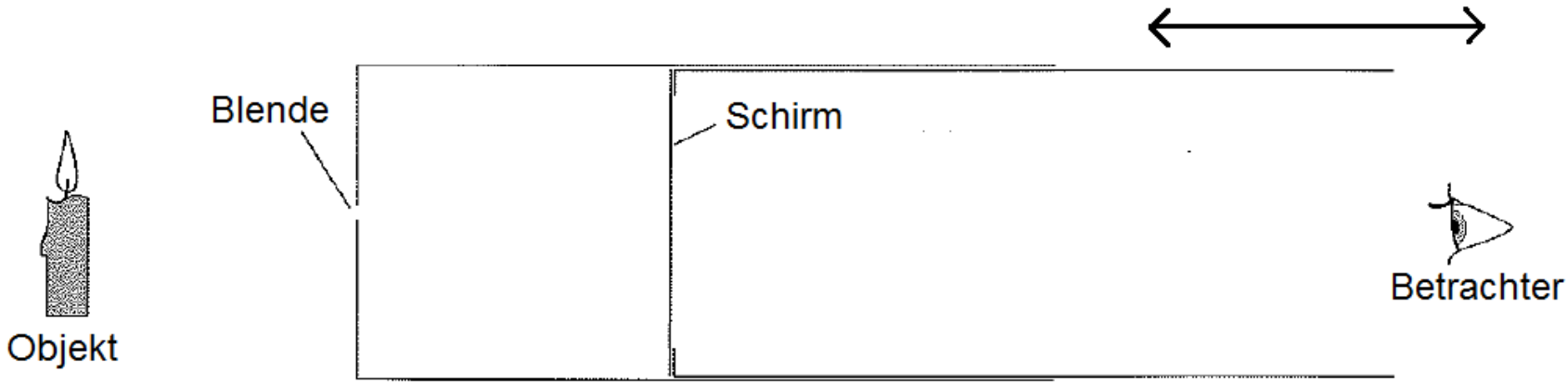

Ziehe an dem Schirm der Kamera und verändere so den Abstand zwischen Blende und Schirm.

Seitenansicht der Lochkamera

Abbildung entnommen aus *Unterricht Physik Nr. 68 – Lochkamera (2002), Friedrich Verlag* und verändert.

Hilfekarte Die Lochkamera

Aufgabe 2

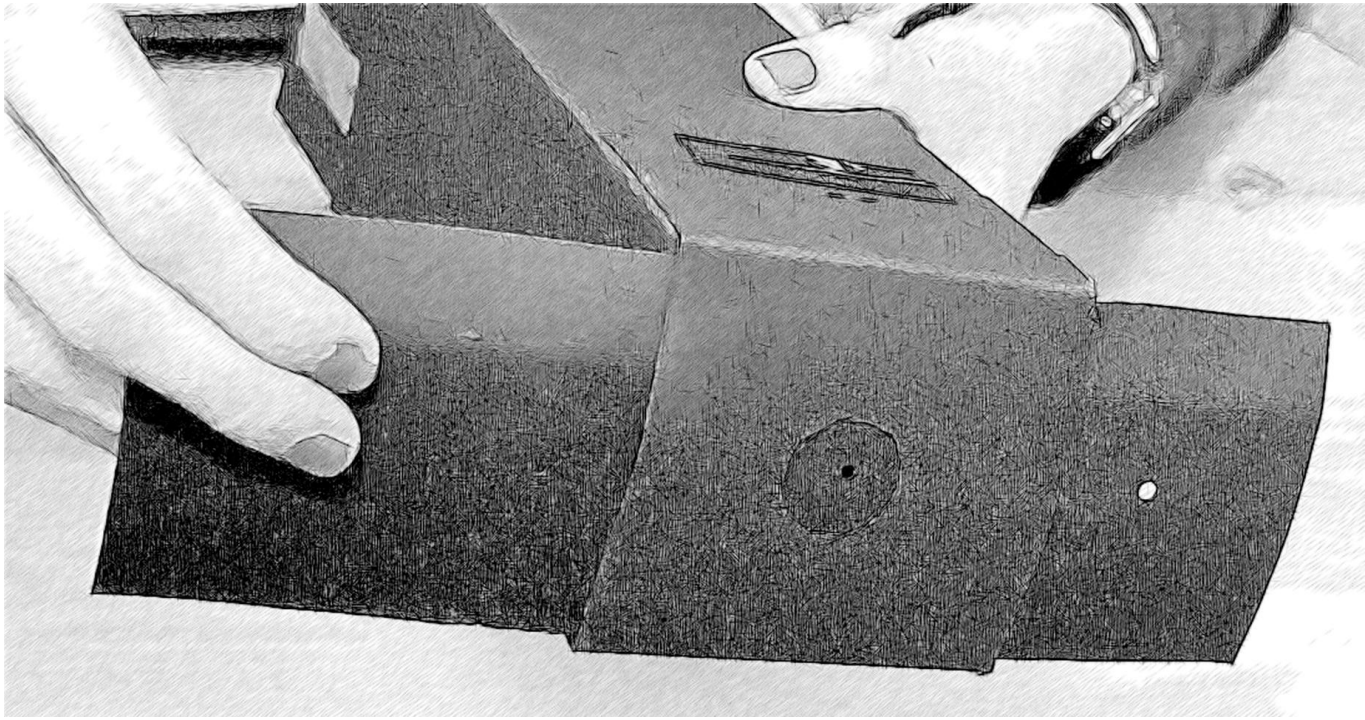

Verschiebe die Blende so, dass ein anderes Loch in der Mitte des Blendenhalters ist.

Hilfekarte Die Lochkamera

Aufgabe 3

Nutze dein Arbeitsblatt „Auge – Aufbau und Funktion“ aus dem DLR_School_Lab und die folgenden Abbildungen.

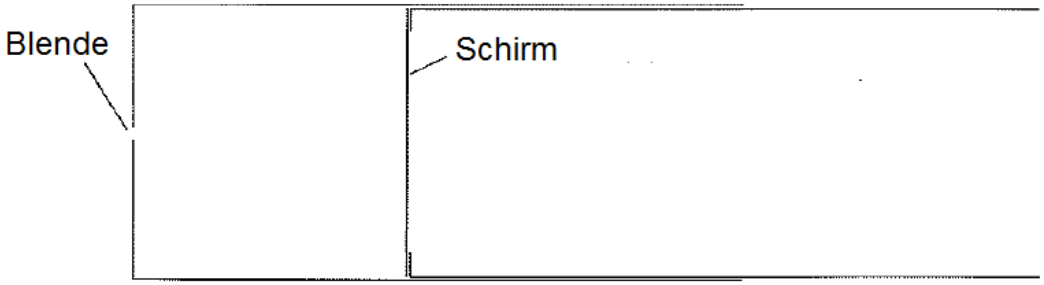

Seitenansicht der Lochkamera

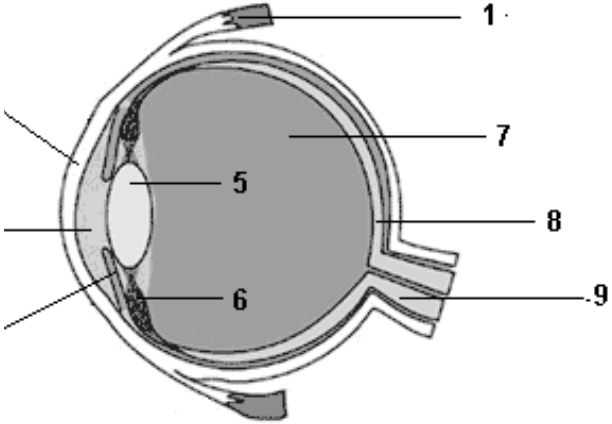

Abbildung der Lochkamera entnommen aus *Unterricht Physik Nr. 68 – Lochkamera (2002), Friedrich Verlag* und verändert.

Hilfekarte Die Lochkamera

Zusatzaufgabe

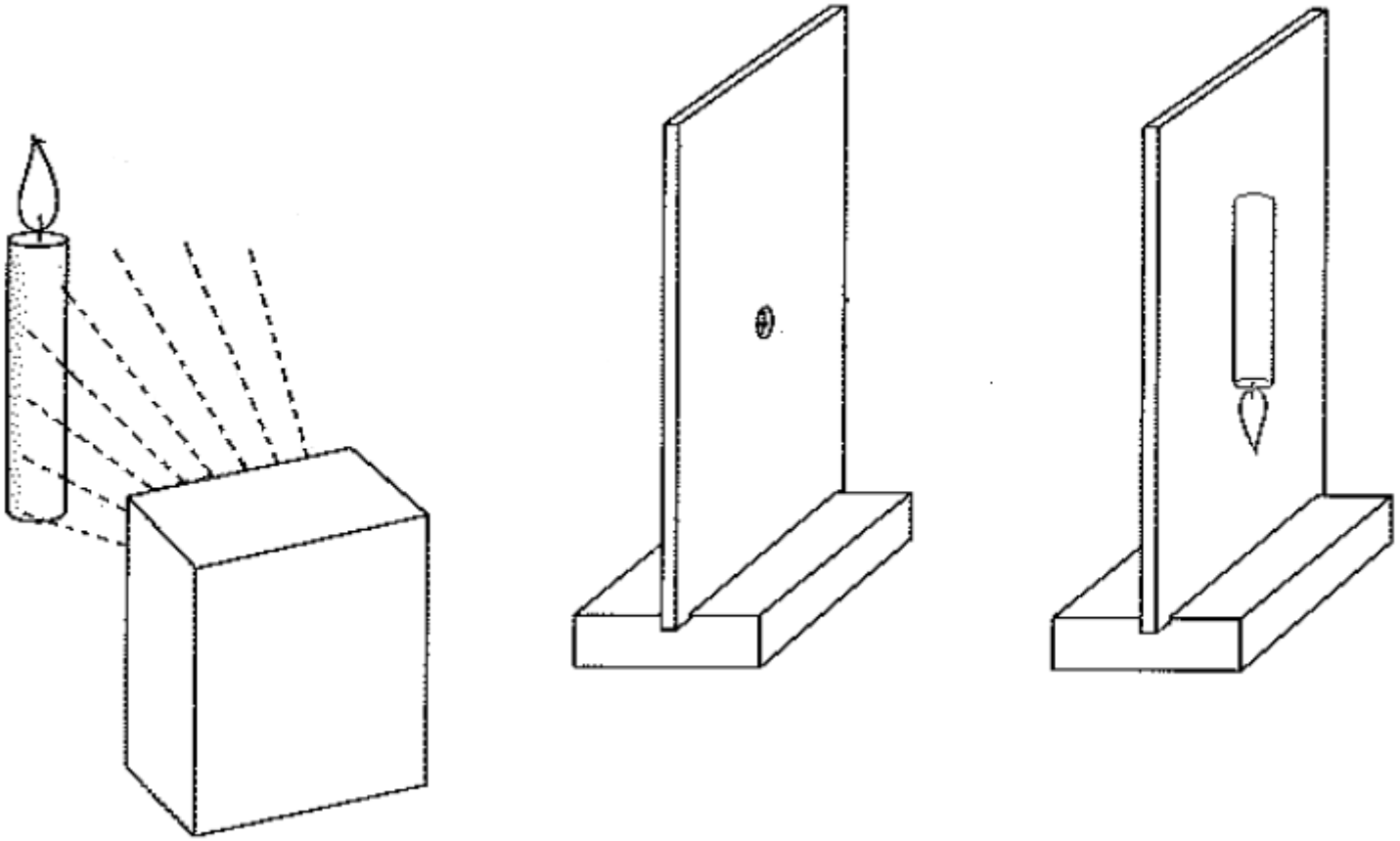

Abbildung entnommen aus *Unterricht Physik Nr. 68 – Lochkamera (2002), Friedrich Verlag* und verändert.